REPÉRAGE

Où vas-tu te rendre ?

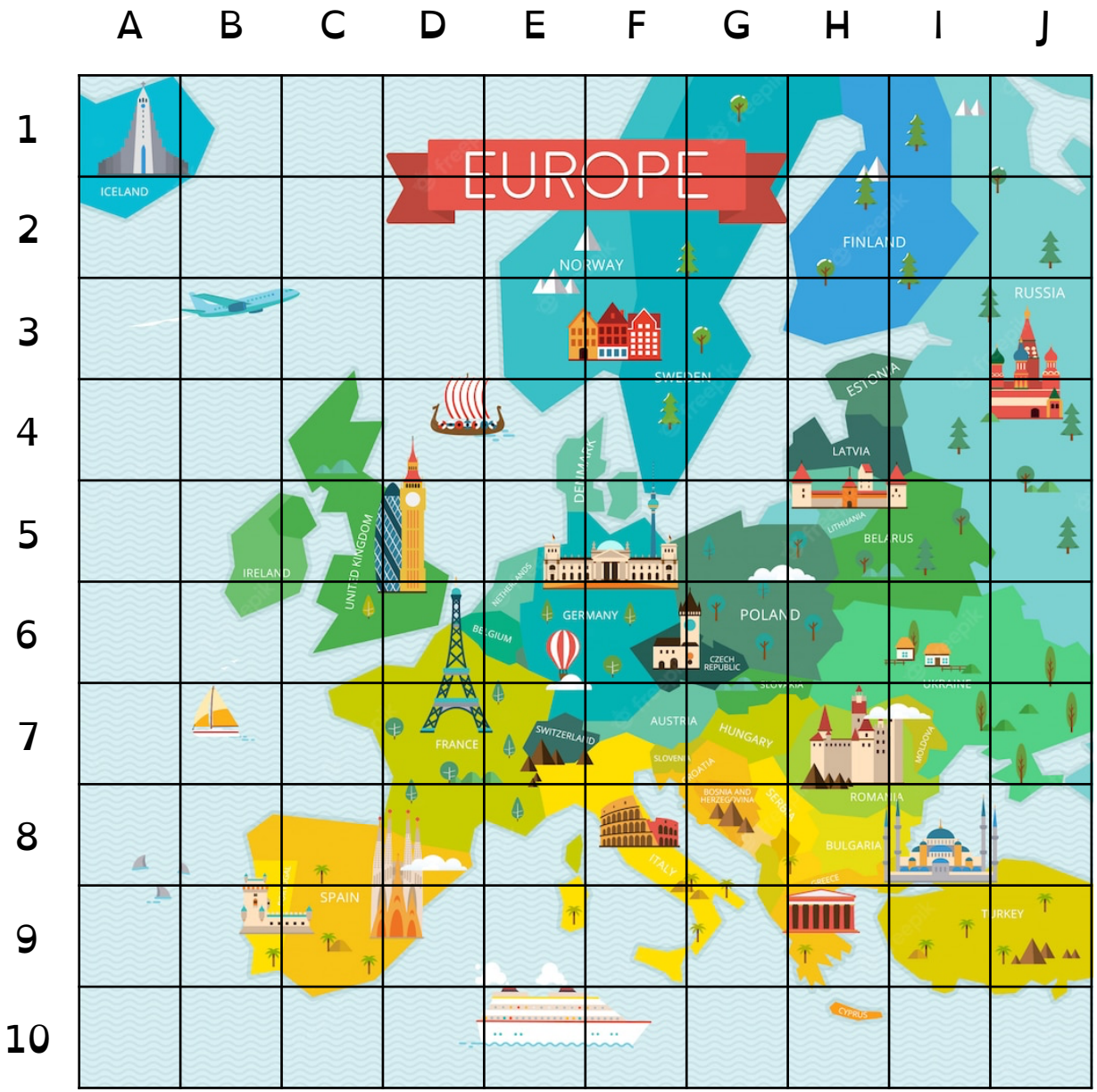

https://www.matheliers.com

Voici 7 chemins différents. Trouve l'endroit où tu vas arriver à chaque fois.

Départ en B5. 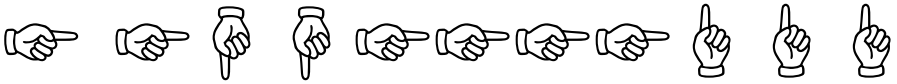 . Où vais-je arriver ?
Départ en E10. 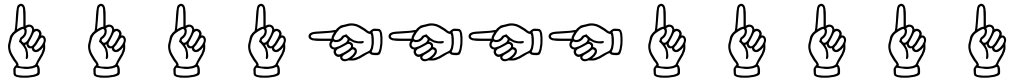 . Où vais-je arriver ?
Départ en F3. 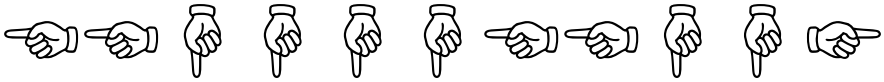 . Où vais-je arriver ?
Départ en B3. 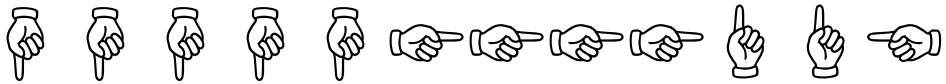 .Où vais-je arriver ?
Départ en F1. 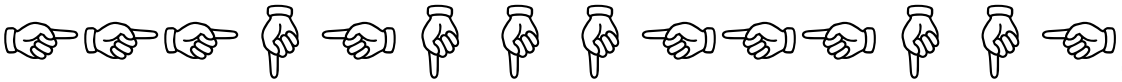 . Où vais-je arriver ?
Départ en I8. 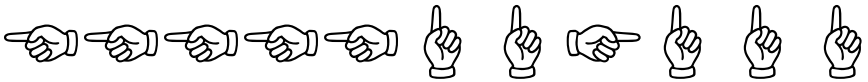 . Où vais-je arriver ?
Départ en E5. 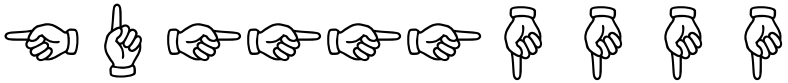 . Où vais-je arriver ?

https://www.matheliers.com